تم تحميل وعرض المادة من

موقع مادتي

www.madty.net

موقع مادتي هو موقع تعليمي يعمل على مساعدة المعلمين والطلاب وأولياء الأمور في تقديم حلول الكتب المدرسية والاختبارات وشرح الدروس والملخصات والتحاضير وتوزيع المنهج لكل المراحل الدراسية بشكل واضح وسهل مجاناً بتصفح وعرض مباشر أونلاين وتحميل على موقع مادتي

تطبيق مادتي

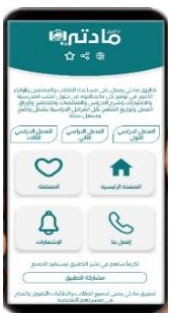

احصل عليه من Google Play

2023 - 1445

المملكة العربية السعودية وزارة التعليم إدارة التعليم ابتدائية	وزارة التعليم Ministry of Education	اختبار مادة المهارات الرقمية منتصف الفصل الدراسي الأول للصف السادس

الاسم : ..... الصف : .....

٢٠

السؤال الأول : أ- ضع علامة √ أمام العبارات الصحية و X أمام العبارات الخاطئة: -

١	يمكنك في عملية النمذجة استخدام مجموعة منوعة من الأدوات والبرامج لإضفاء الحيوية على التصاميم	
٢	من تطبيقات النمذجة ثلاثية الأبعاد التصاميم المعمارية للمباني والمنشآت	
٣	الشكل ثنائي الأبعاد هو شكل مسطح ذو أربعة أبعاد	
٤	تنكر كاد هو برنامج نمذجة ثلاثية الأبعاد صعب الاستخدام	
٥	أثناء تصميم حامل المستلزمات المكتبية استخدمنا خمسة أشكال أساسية	
٦	أداة فيوكيوب تستخدم لتغيير طريقة عرض الشكل ثلاثي الأبعاد بكل سهولة	
٧	لا نستطيع تغيير ألوان الأشكال في تينكر كاد	
٨	تنفذ العمليات الحسابية في الحاسب من اليمين لليسار	
٩	العمليات الحسابية في الحاسب تنفذ بطريقة عشوائية وليس لها ترتيب	
١٠	تستخدم الأشكال الصلبة والمفرغة في برامج النمذجة ثلاثية الأبعاد لإنشاء أشكال وتصميمات	
١١	يشير المحور Y إلى عرض المربع	
١٢	في مايكروسوفت اكسل يمكنك تخزين وعرض ومعالجة البيانات بشكل منظم على شكل صفوف وأعمدة	
١٣	تستخدم الأقواس لتغيير ترتيب العمليات الحسابية في اكسل	

ب-: وضح المقصود بالرموز في العمليات الحسابية في الإكسل ؟

+	/	-	*
.....	.....	.....	.....

السؤال الثاني : اكتب مسمى المخططات البيانية التالية:

الدائري | الخطي | العمودي

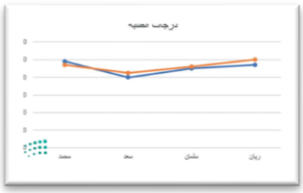

.....

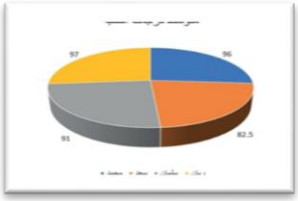

.....

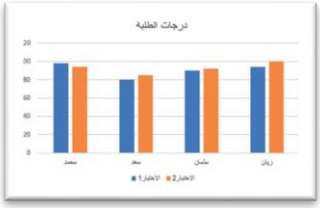

.....

انتهت الاسئلة

المملكة العربية السعودية وزارة التعليم إدارة التعليم ابتدائية	وزارة التعليم Ministry of Education	اختبار مادة المهارات الرقمية منتصف الفصل الدراسي الأول للصف السادس

نموذج الاجابة

الاسم : ..... الصف : .....

٢٠

السؤال الأول : أ- ضع علامة √ أمام العبارات الصحية و X أمام العبارات الخاطئة: -

١	يمكنك في عملية النمذجة استخدام مجموعة منوعة من الأدوات والبرامج لإضفاء الحيوية على التصاميم	√
٢	من تطبيقات النمذجة ثلاثية الأبعاد التصاميم المعمارية للمباني والمنشآت	√
٣	الشكل ثنائي الأبعاد هو شكل مسطح ذو أربعة أبعاد	X
٤	تنكر كاد هو برنامج نمذجة ثلاثية الأبعاد صعب الاستخدام	X
٥	أثناء تصميم حامل المستلزمات المكتبية استخدمنا خمسة أشكال أساسية	X
٦	أداة فيوكيوب تستخدم لتغيير طريقة عرض الشكل ثلاثي الأبعاد بكل سهولة	√
٧	لا نستطيع تغيير ألوان الأشكال في تينكر كاد	X
٨	تنفذ العمليات الحسابية في الحاسب من اليمين لليسار	X
٩	العمليات الحسابية في الحاسب تنفذ بطريقة عشوائية وليس لها ترتيب	X
١٠	تستخدم الأشكال الصلبة والمفرغة في برامج النمذجة ثلاثية الأبعاد لإنشاء أشكال وتصميمات	√
١١	يشير المحور Y إلى عرض المربع	X
١٢	في مايكروسوفت اكسل يمكنك تخزين وعرض ومعالجة البيانات بشكل منظم على شكل صفوف وأعمدة	√
١٣	تستخدم الأقواس لتغيير ترتيب العمليات الحسابية في اكسل	√

ب-: وضح المقصود بالرموز في العمليات الحسابية في الإكسل ؟

+	/	-	*
الجمع	القسمة	الطرح	الضرب

السؤال الثاني : اكتب مسمى المخططات البيانية التالية:

الدائري | الخطي | العمودي

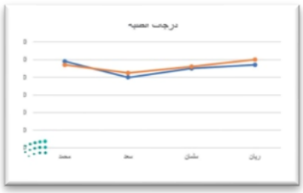

الخطي

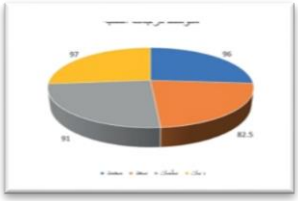

الدائري

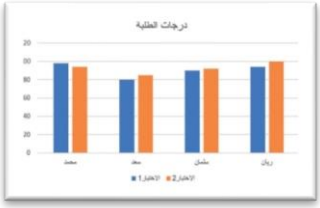

العمودي

انتهت الاسئلة

المملكة العربية السعودية
وزارة التعليم
إدارة التعليم بـ.....

وزارة التعليم
Ministry of Education
2022 - 1444

اختبار الفترة الأولى الصف السادس
المادة: مهارات رقمية
مدرسة :.....

20

اسم الطالب:..... الصف: .....

السؤال الأول: ضع علامة (صح) أمام العبارة الصحيحة وعلامة (خطأ) أمام العبارة الخاطئة:

12

1- النمذجة (ثنائية الأبعاد) لها ثلاثة أبعاد طول وعرض وارتفاع. ( )
2- النمذجة (ثلاثية الأبعاد) لها بعدين اثنين هما الطول والعرض فقط. ( )
3- نستخدم برنامج تينكركاد لتصميم الأشكال ثلاثية الأبعاد. ( )
4- برنامج تينكركاد مجاني. ( )
5- مساحة العمل في تينكركاد :هي سطح مستوي لإنشاء الأشكال ومعالجتها. ( )
6- تستخدم مقابض الأشكل في تينكركاد لتوسيع وتقليص الشكل وتدويره وإمالته. ( )
7- في برنامج تينكركاد يوجد 3 أنواع من الأشكال صلبة ومفرغة ومدمجة. ( )
8- لمحاذاة الأشكال في تينكركاد نستخدم أداة مضاعفة وتكرار Duplicate and repeat. ( )
9- في برنامج تينكركاد نستطيع تغيير أبعاد الأشكال (الطول والعرض والارتفاع). ( )
10- الشكل الصلب: هو شكل ثلاثي أبعاد مصمت تماما. ( )
11- تستخدم الاشكال المفرغة لإنشاء تجاويف أو فراغات داخل جسم صلب. ( )
12- في تينكركاد يمكن تغيير طريقة عرض الشكل ثلاثي الأبعاد بأداة فيوكيوب View Cube. ( )

السؤال الثاني: حدد نوع الأشكال التالية:

8

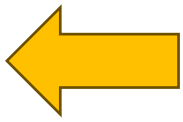		ثنائي الأبعاد	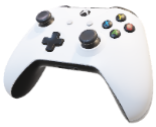		ثنائي الأبعاد
		ثلاثي الأبعاد			ثلاثي الأبعاد
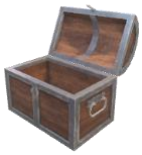		ثنائي الأبعاد	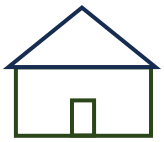		ثنائي الأبعاد
		ثلاثي الأبعاد			ثلاثي الأبعاد
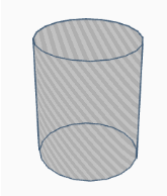		شكل صلب	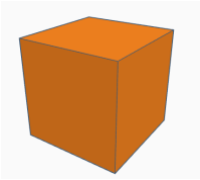		شكل صلب
		شكل مفرغ			شكل مفرغ
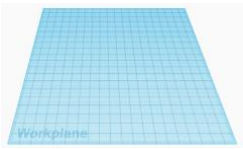		مساحة العمل	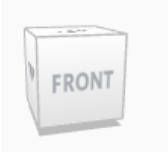		مساحة العمل
		أداة فيوكيوب			أداة فيوكيوب

قروب كل ما يتعلق بالمهارات الرقمية

معلم المادة / .....

المملكة العربية السعودية
وزارة التعليم
إدارة التعليم بـ.....

وزارة التعليم
Ministry of Education
2022 - 1444

اختبار الفترة الأولى الصف السادس
المادة: مهارات رقمية
مدرسة :.....

نمـوذج الإجـابـة

اسم الطالب:..... الصف: .....

٢٠

السؤال الأول: ضع علامة صح أمام العبارة الصحيحة وعبارة خطأ أمام العبارة الخاطئة:

١٢

١- النمذجة (ثنائية الأبعاد) لها ثلاثة أبعاد طول وعرض وارتفاع. (خطأ)
٢- النمذجة (ثلاثية الأبعاد) لها بعدين اثنين هما الطول والعرض فقط. (خطأ)
٣- نستخدم برنامج تينكركاد لتصميم الأشكال ثلاثية الأبعاد. (صح)
٤- برنامج تينكركاد مجاني. (صح)
٥- مساحة العمل في تينكركاد :هي سطح مستوي لإنشاء الأشكال ومعالجتها. (صح)
٦- تستخدم مقابض الأشكل في تينكركاد لتوسيع وتقليص الشكل وتدويره وإمالته. (صح)
٧- في برنامج تينكركاد يوجد ٣ أنواع من الأشكال صلبة ومفرغة ومدمجة. (خطأ)
٨- لمحاذاة الأشكال في تينكركاد نستخدم أداة مضاعفة وتكرار Duplicate and repeat. (خطأ)
٩- في برنامج تينكركاد نستطيع تغيير أبعاد الأشكال (الطول والعرض والارتفاع). (صح)
١٠- الشكل الصلب: هو شكل ثلاثي أبعاد مصمت تماما. (صح)
١١- تستخدم الاشكال المفرغة لإنشاء تجاويف أو فراغات داخل جسم صلب. (صح)
١٢- في تينكركاد يمكن تغيير طريقة عرض الشكل ثلاثي الأبعاد بأداة فيوكيوب View Cube. (صح)

السؤال الثاني: حدد نوع الأشكال التالية:

٨

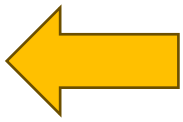	✓	ثنائي الأبعاد	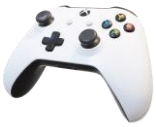		ثنائي الأبعاد
		ثلاثي الأبعاد		✓	ثلاثي الأبعاد
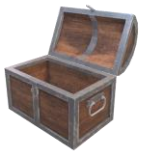		ثنائي الأبعاد	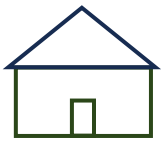	✓	ثنائي الأبعاد
	✓	ثلاثي الأبعاد			ثلاثي الأبعاد
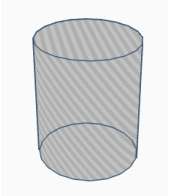		شكل صلب	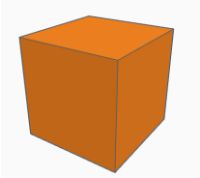	✓	شكل صلب
	✓	شكل مفرغ			شكل مفرغ
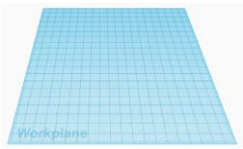	✓	مساحة العمل	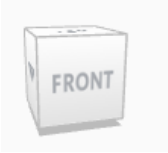		مساحة العمل
		أداة فيوكيوب		✓	أداة فيوكيوب

قروب كل ما يتعلق بالمهارات الرقمية

معلم المادة / .....